Fiches d'activités et pédagogiques

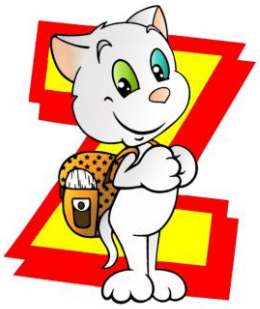

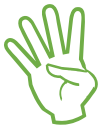

On compte

CYCLE 1/2

Éclair au jardin

Collection « Les dangers de la maison »

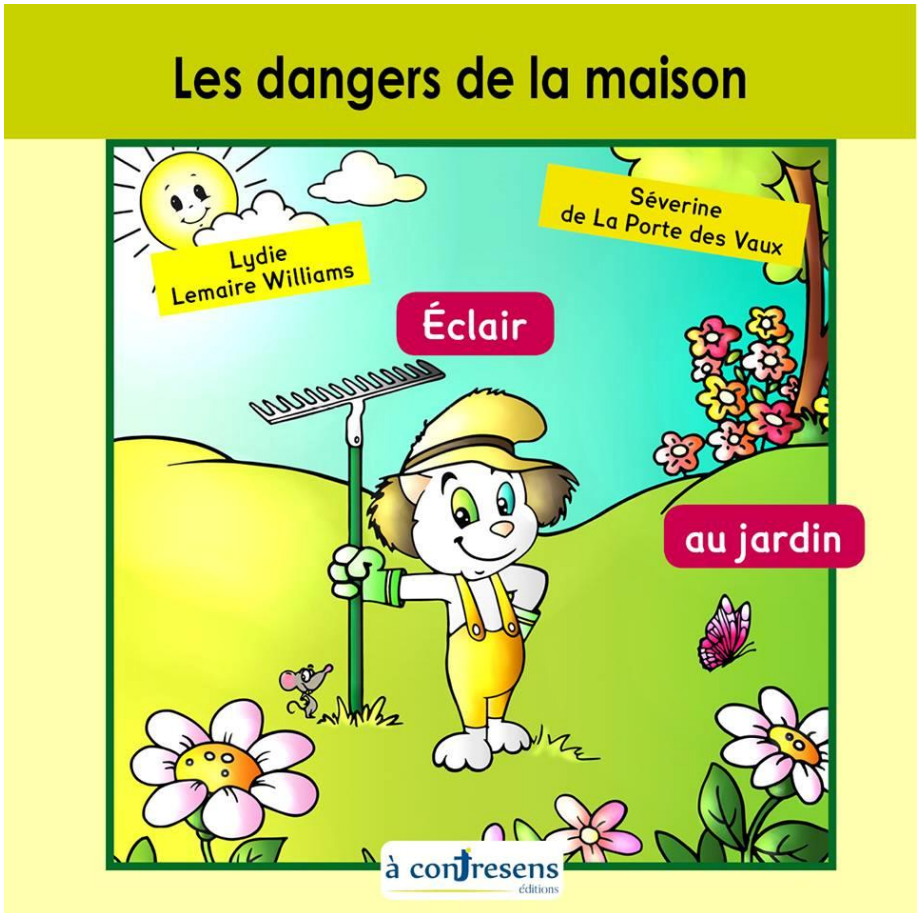

à contresens
éditions

Nom, prénom : _____

Date : _____

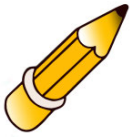

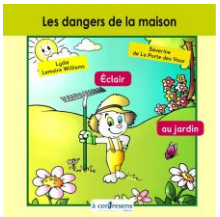

Je compte, je repasse sur les pointilles.

1 1 1 1 1 1 1 1 1 1

2 2 2 2 2 2 2 2 2 2

3 3 3 3 3 3 3 3 3 3

4 4 4 4 4 4 4 4 4 4

5 5 5 5 5 5 5 5 5 5

6 6 6 6 6 6 6 6 6 6

7 7 7 7 7 7 7 7 7 7

8 8 8 8 8 8 8 8 8 8

9 9 9 9 9 9 9 9 9 9

Nom, prénom : _____

Date : _____

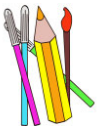

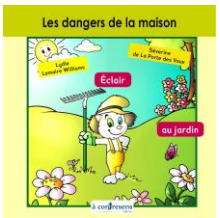

Colorie le nombre de bougies demandé.

5

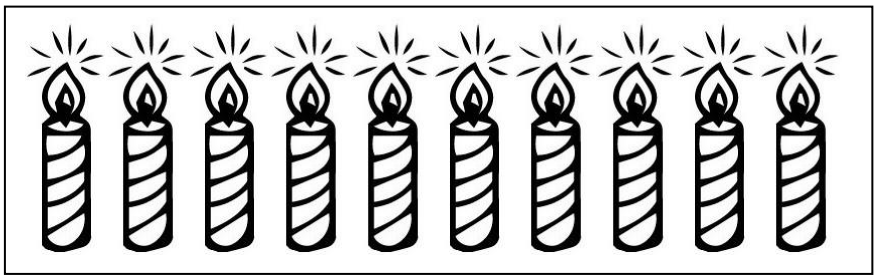

3

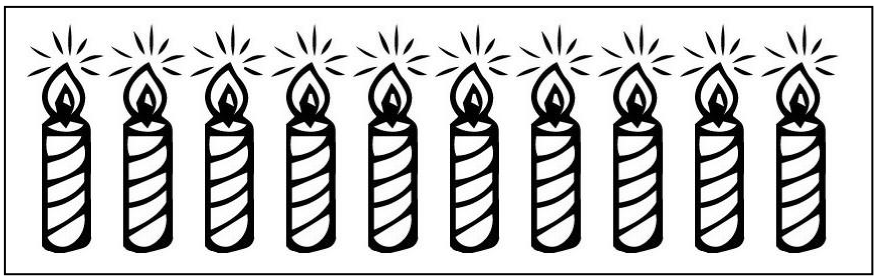

8

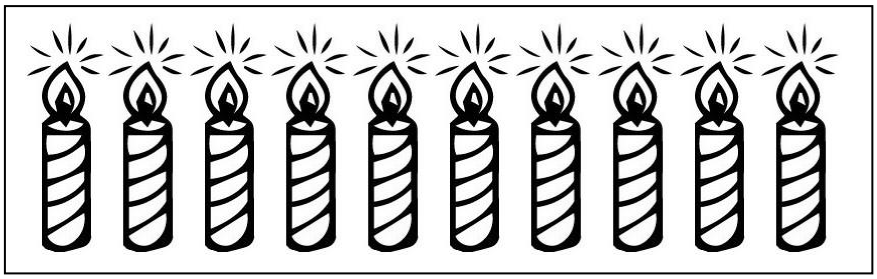

9

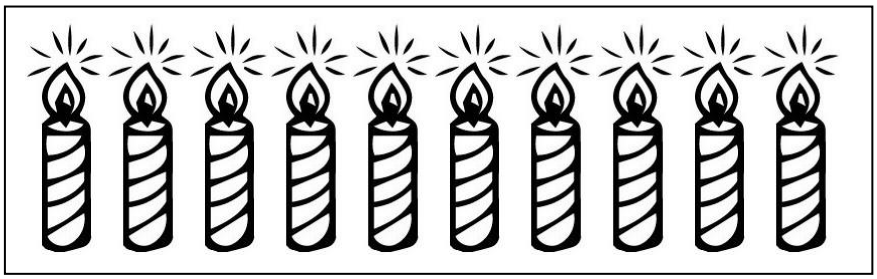

4

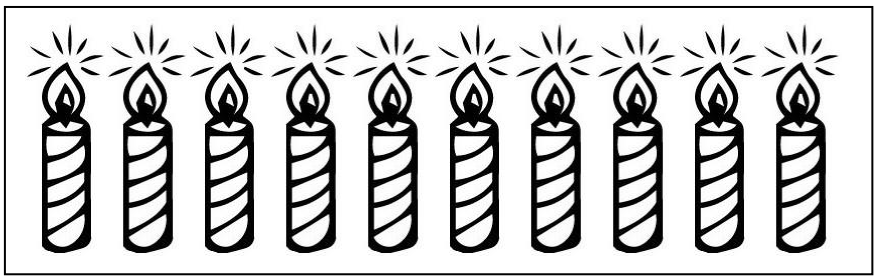

Nom, prénom : _____

Date : _____

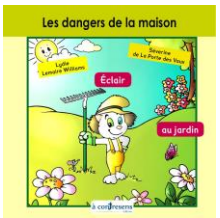

Compte le nombre total de chapeaux et trouve le bon chiffre.

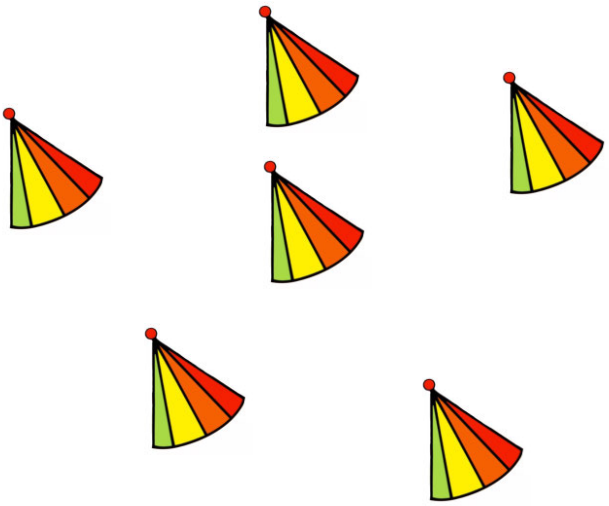

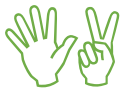

7

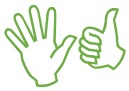

6

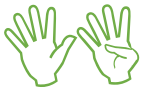

9

Fais le calcul en utilisant le code suivant :

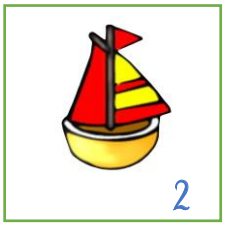

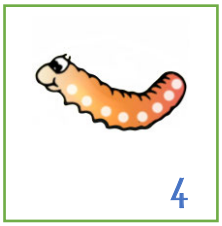

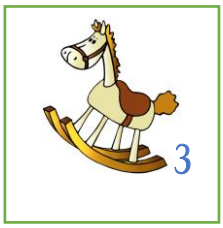

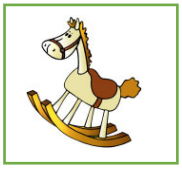

+

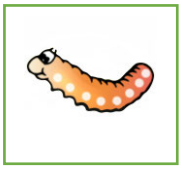

=

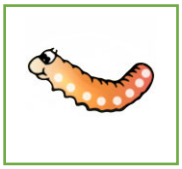

+

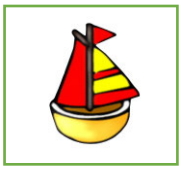

=

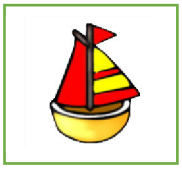

+

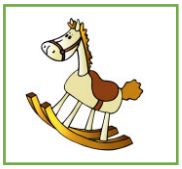

=

Nom, prénom : _____

Date : _____

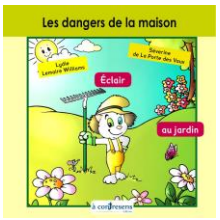

Combien y-a-t-il de balles ?

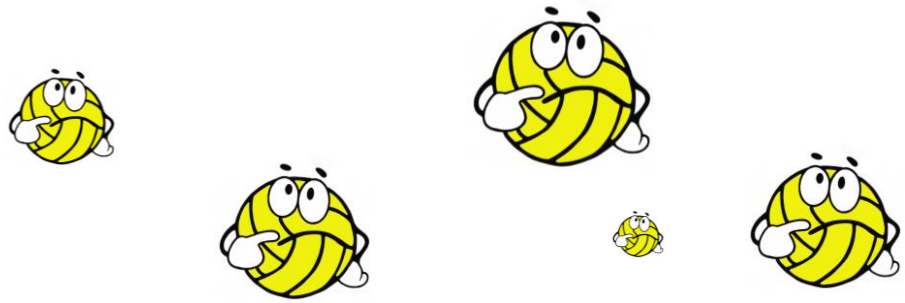

Combien y-a-t-il de chevaux ?

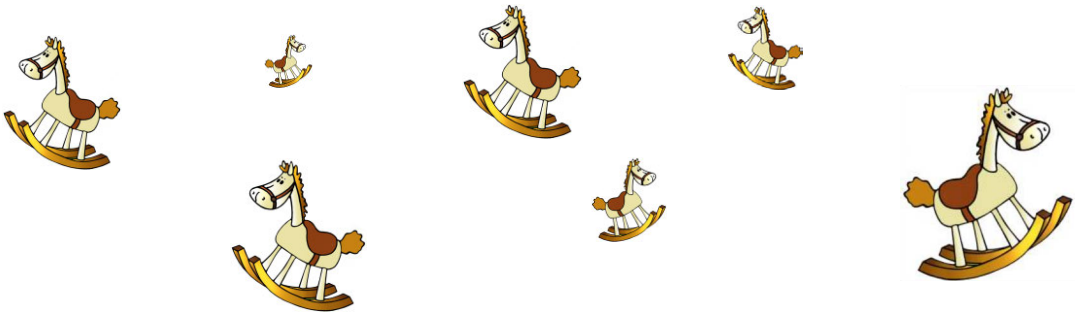

Combien y-a-t-il de colliers ?

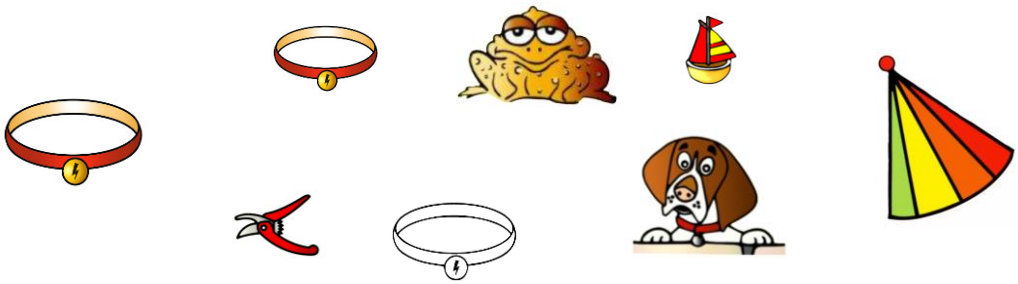

Combien y-a-t-il de plaquettes de chocolat ?

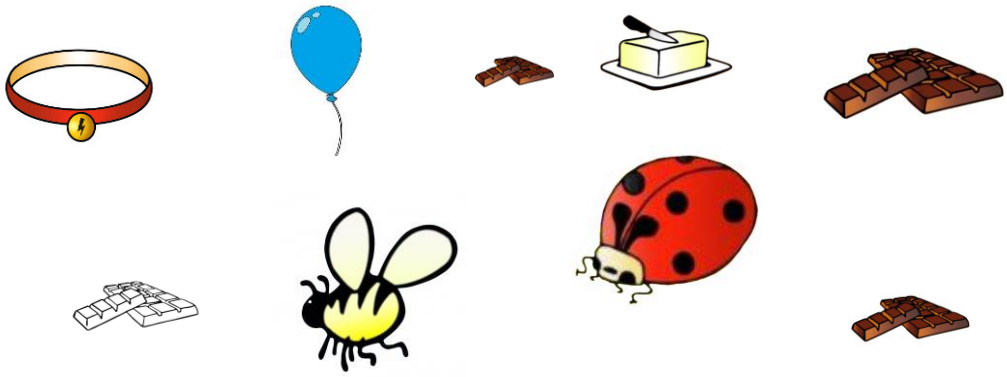